Planungsaufgabe
Richtzeit: 30 min

1.

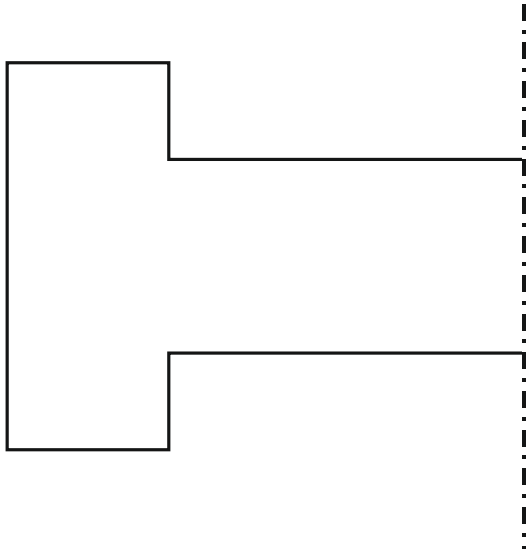

Aufgabenstellung:

Zeichnen Sie Ihre Schalungslösung für die Draufsicht an die vorgegebene linke Seite des Stahlbeton-Teils im Maßstab 1:10.
Auf die Abspannung und die Bemaßung kann verzichtet werden.

AWZ Aus- & Weiterbildungszentrum BAU	Teilaufgabe Schalungslösung	Datum	Nr. 1
	Beruf Betonbauer	Thema	Name Auszubildender

2. Aufgabenstellung:

Für die Bewehrungsarbeiten müssen Sie die praktische Schnittlänge der Bügel ermitteln. Beschreiben Sie stichwortartig Ihre Vorgehensweise.

Bei den Schalungsarbeiten benutzen Sie für die Längsschnitte die Tischkreissäge.
Nennen Sie fünf Sicherheitsregeln die Sie bei der Benutzung der Tischkreissäge beachten müssen.

Aufgabenlösungen:

Vorderansicht

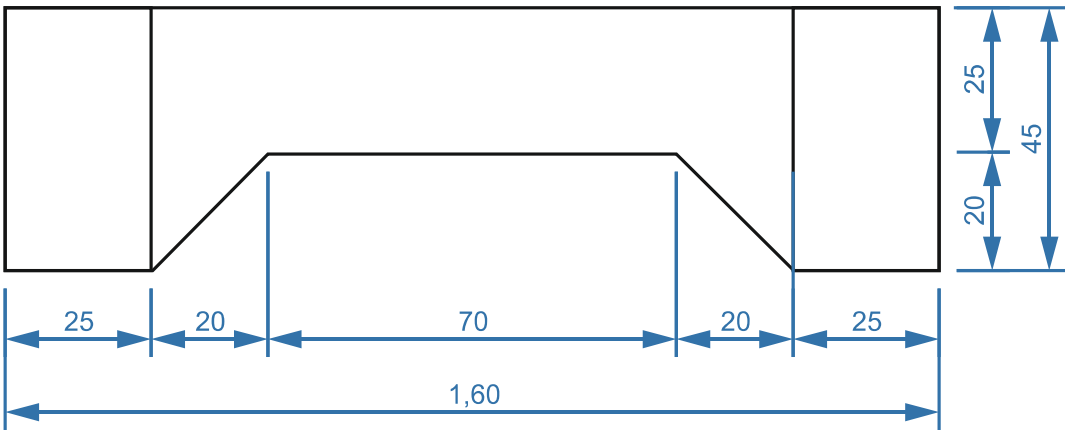

Draufsicht

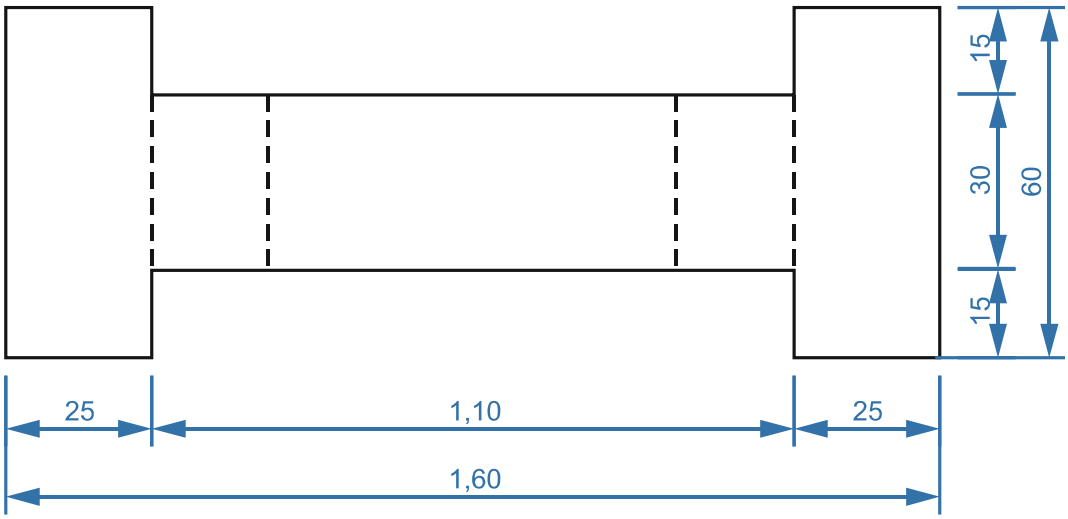

Seitenansicht von Links

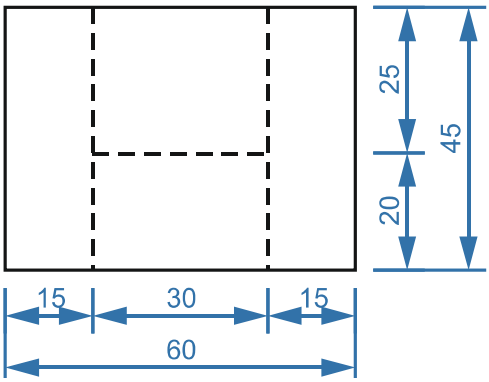

AWZ Aus- & Weiterbildungszentrum BAU	Ansichten	Datum	Nr. 1
	Beruf Betonbauer	Thema	Name Auszubildender

Vorderansicht

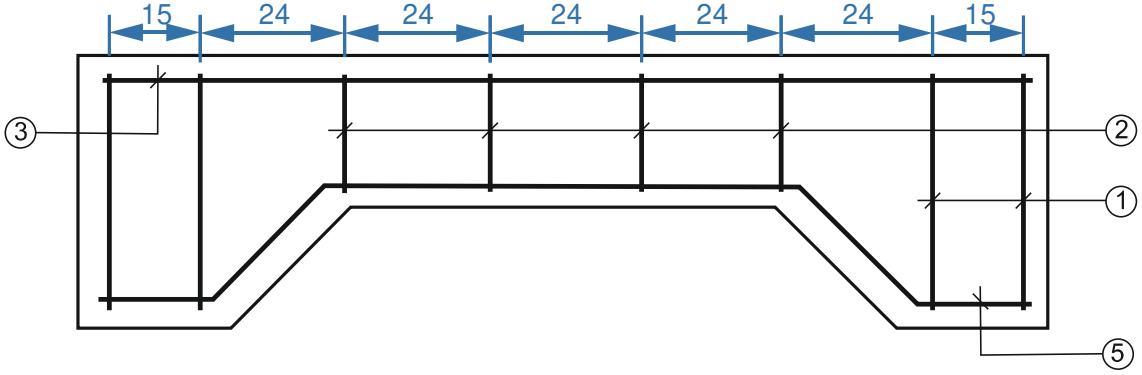

Draufsicht

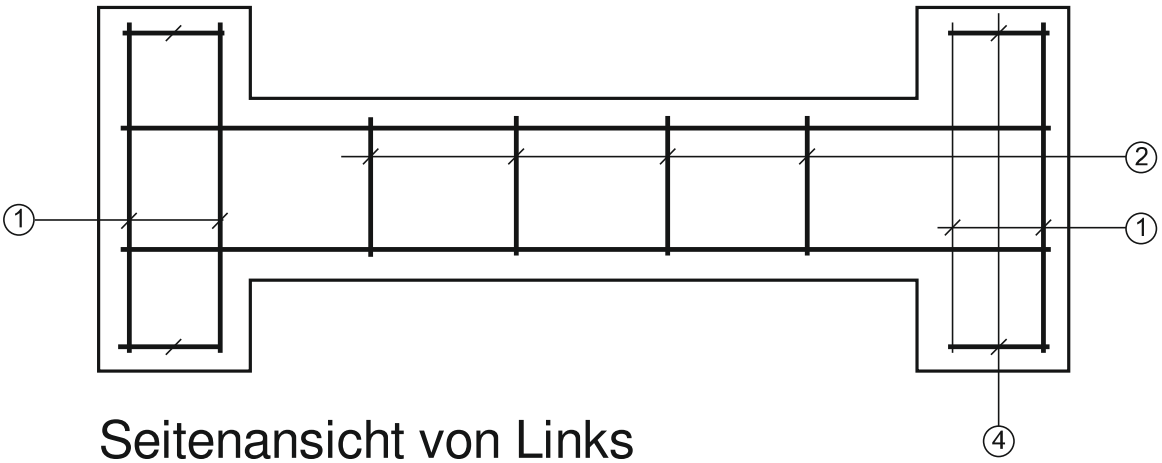

Seitenansicht von Links

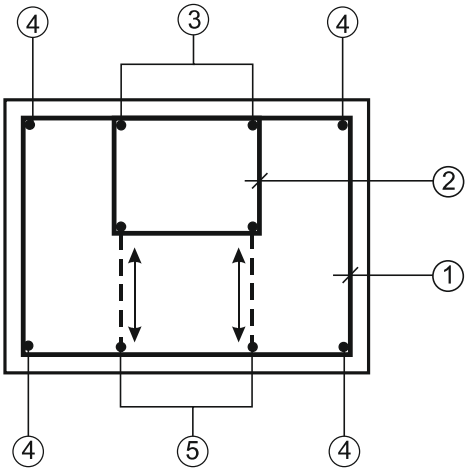

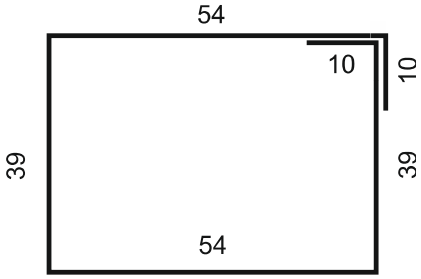

①

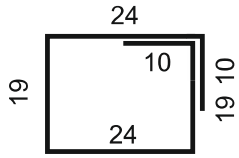

4 Ø 8 - l = 2,06

②

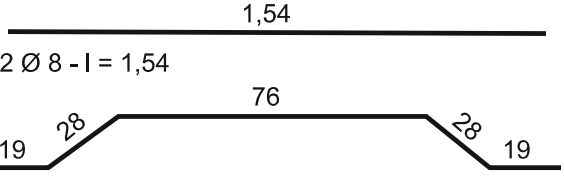

4 Ø 8 - l = 1,06

③ 2 Ø 8 - l = 1,54

⑤ 2 Ø 8 - l = 1,70

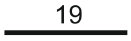

④ 8 Ø 8 - l = 19

AWZ Aus- & Weiterbildungszentrum BAU	Bewehrungsplan	Datum	Nr. 1
	Beruf: Betonbauer	Thema	Name Auszubildender